1.

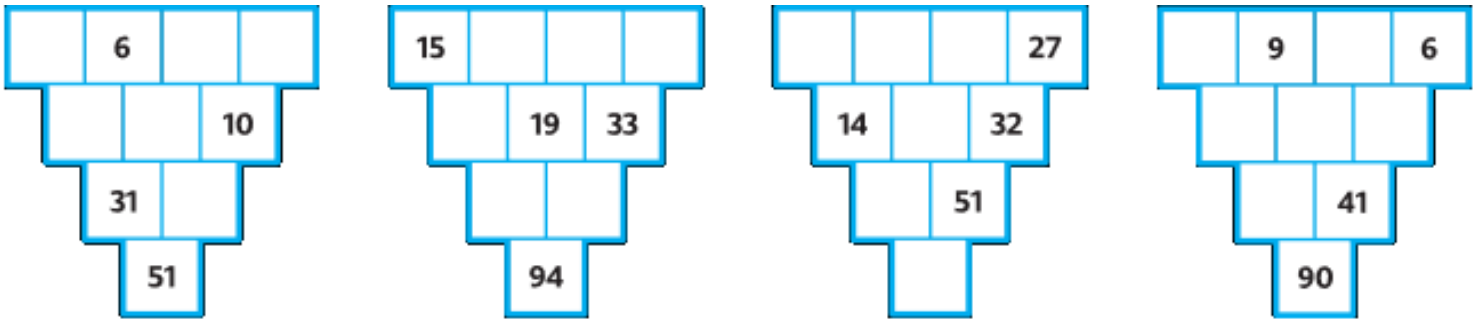

Napiš do čtverečků čísla tak, aby platilo, že součet dvou sousedních čísel se rovná číslu ve čtverečku pod nimi.

2.

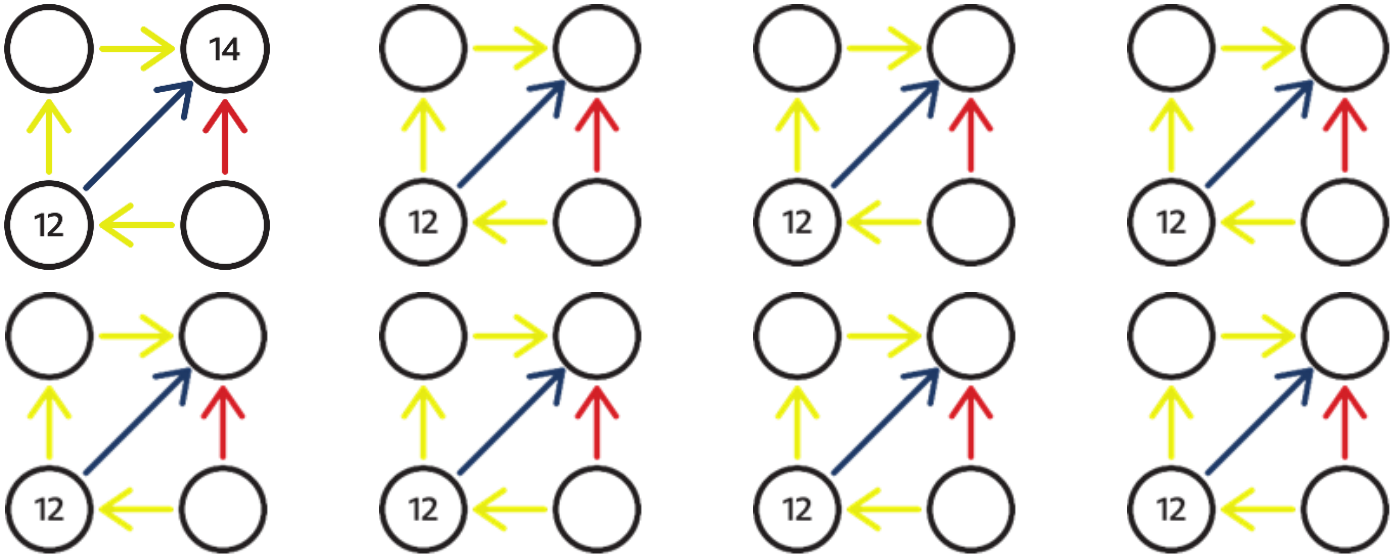

Vyřešte pavučinu. Vyřešte pavučinu, když místo čísla 14 napíšete číslo: 16, 18, 20, 34, 36, 38, 50.

3. Oblékáme panáčka. Kolika různými způsoby lze panáčka obléknout, když máme:

a)

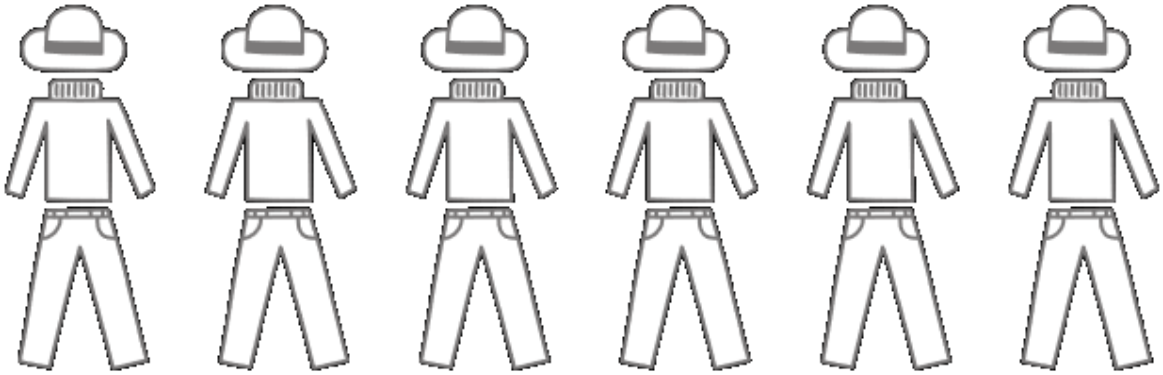

2 svetry, 2 kalhoty, 1 klobouk,

b)

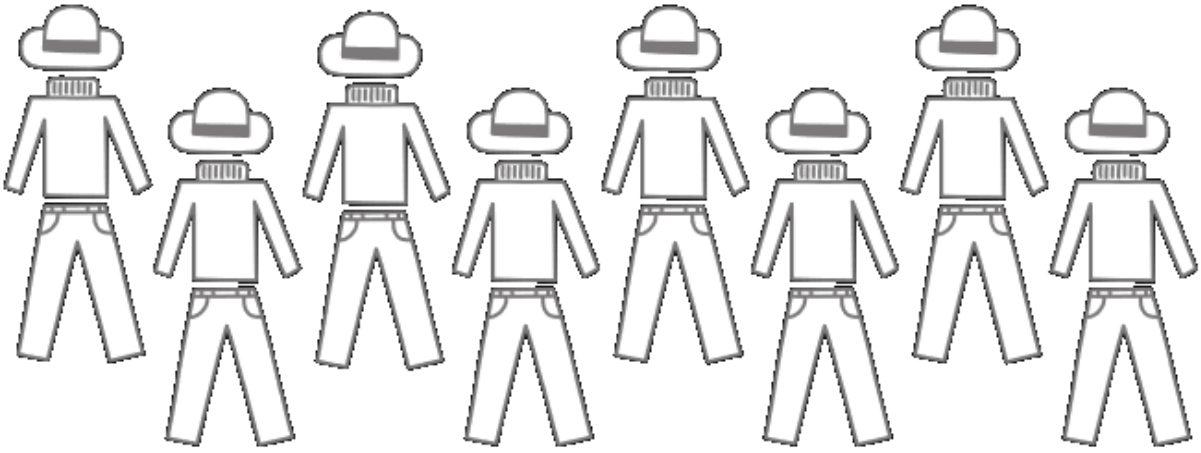

2 svetry, 2 kalhoty, 2 klobouky?